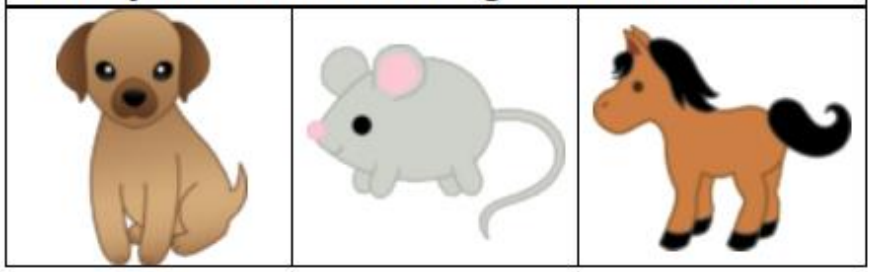

Melyik állat van az egér bal oldalán?

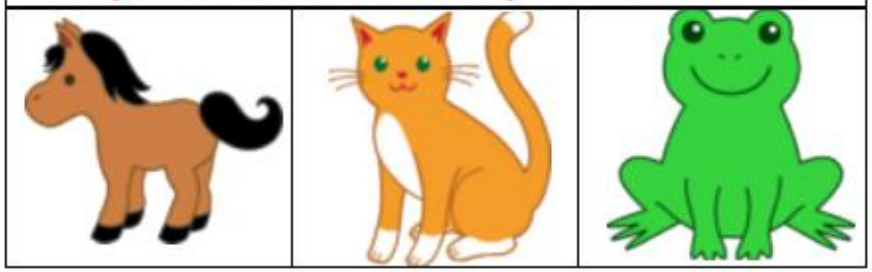

Melyik állat van a cica jobb oldalán?

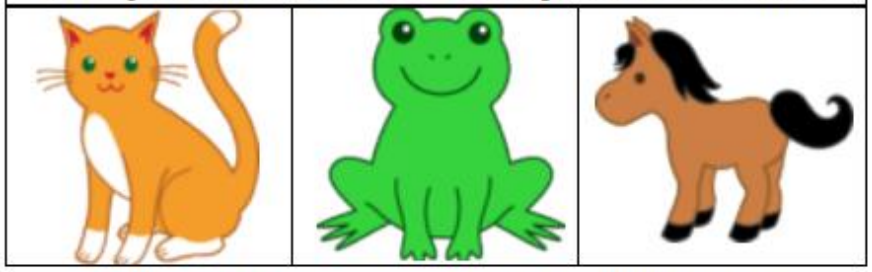

Melyik állat van a béka jobb oldalán?

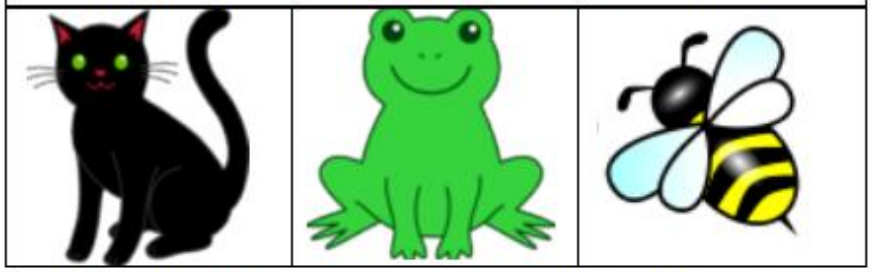

Melyik állat van a béka bal oldalán?

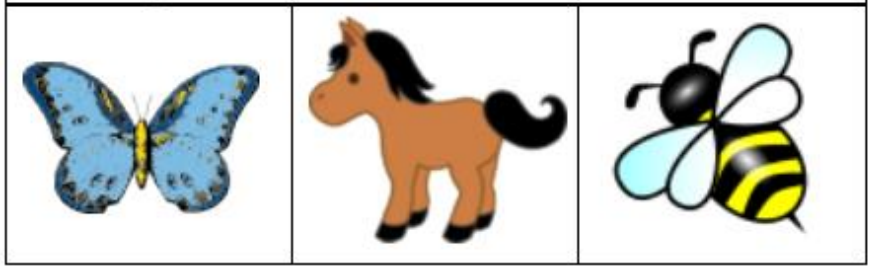

Melyik állat van a ló bal oldalán?

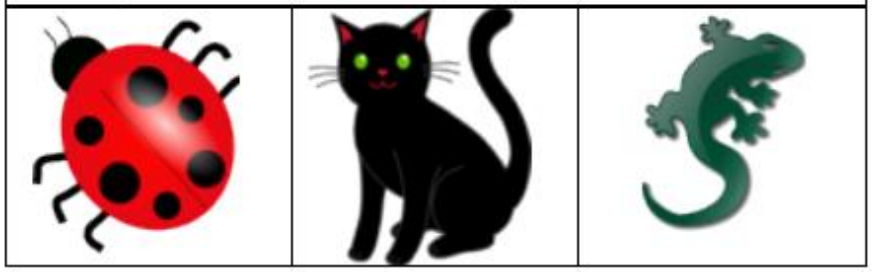

Melyik állat van a cica jobb oldalán?

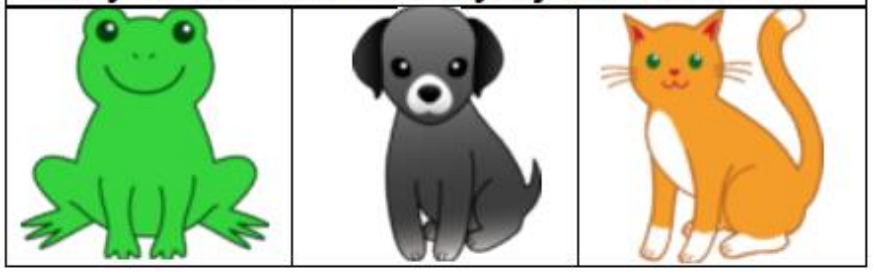

Melyik állat van a kutya jobb oldalán?

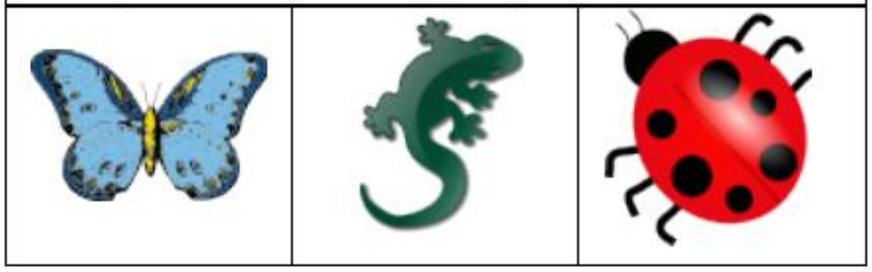

Melyik állat van a gyík jobb oldalán?